Сосчитай щенков и котят. Каких животных больше? Кто на рисунке один?

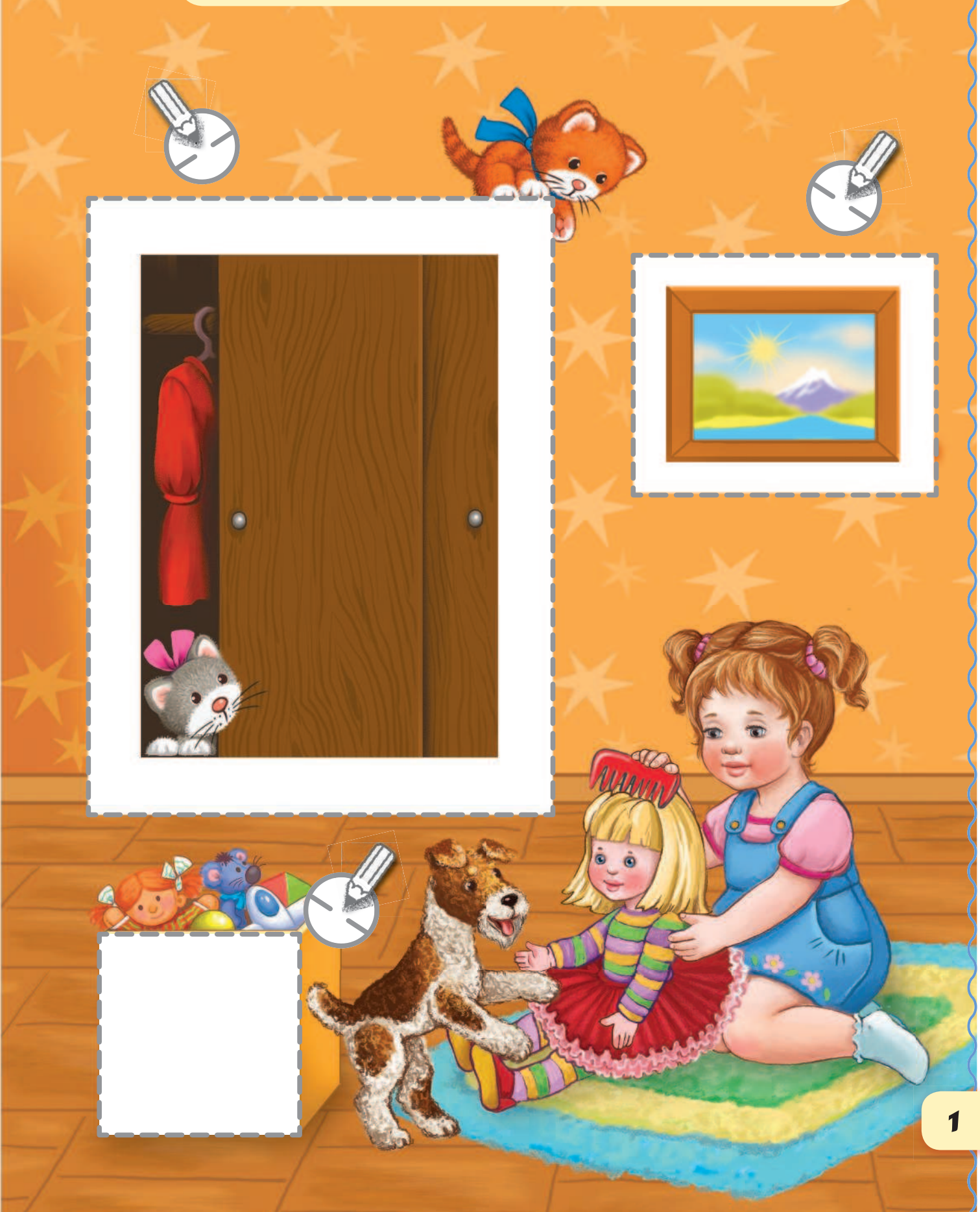

Обведи пунктирные линии и раскрась бантики для котёнка. Обведи по пунктиру цифру 1.

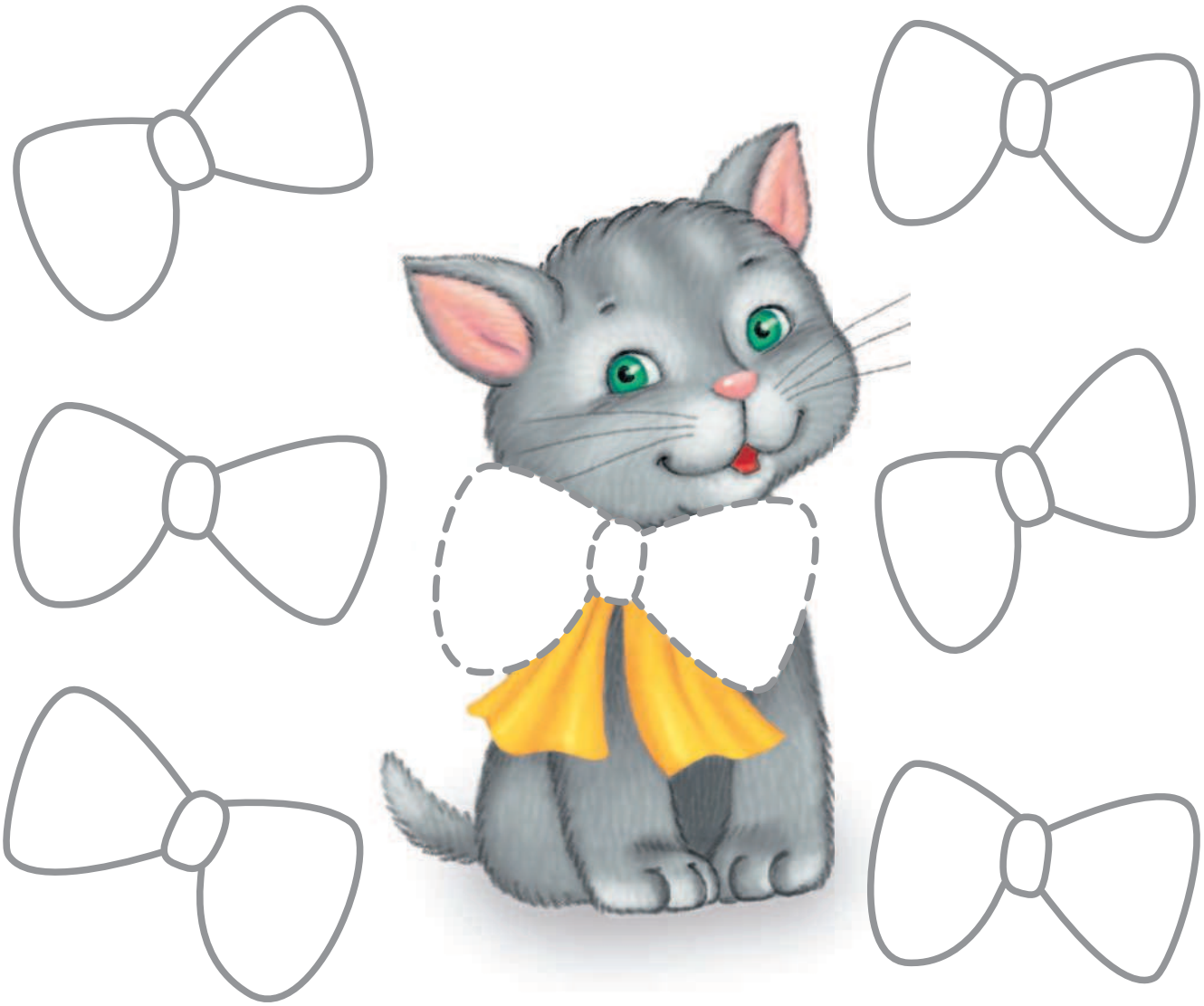

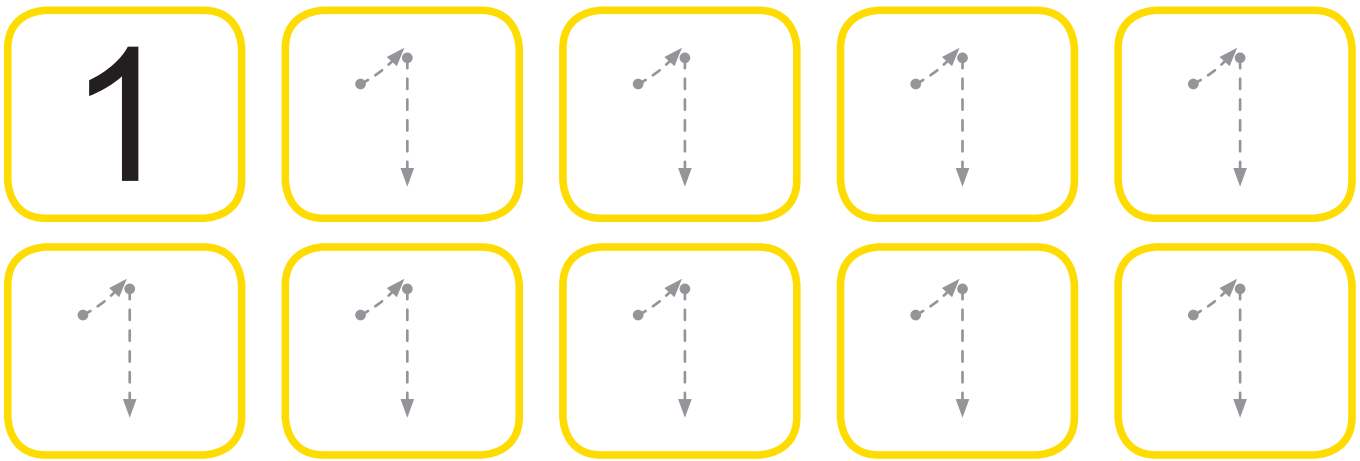

Пройди по дорожке и узнай, что больше всего любит щенок. Обведи по пунктиру цифру 2.

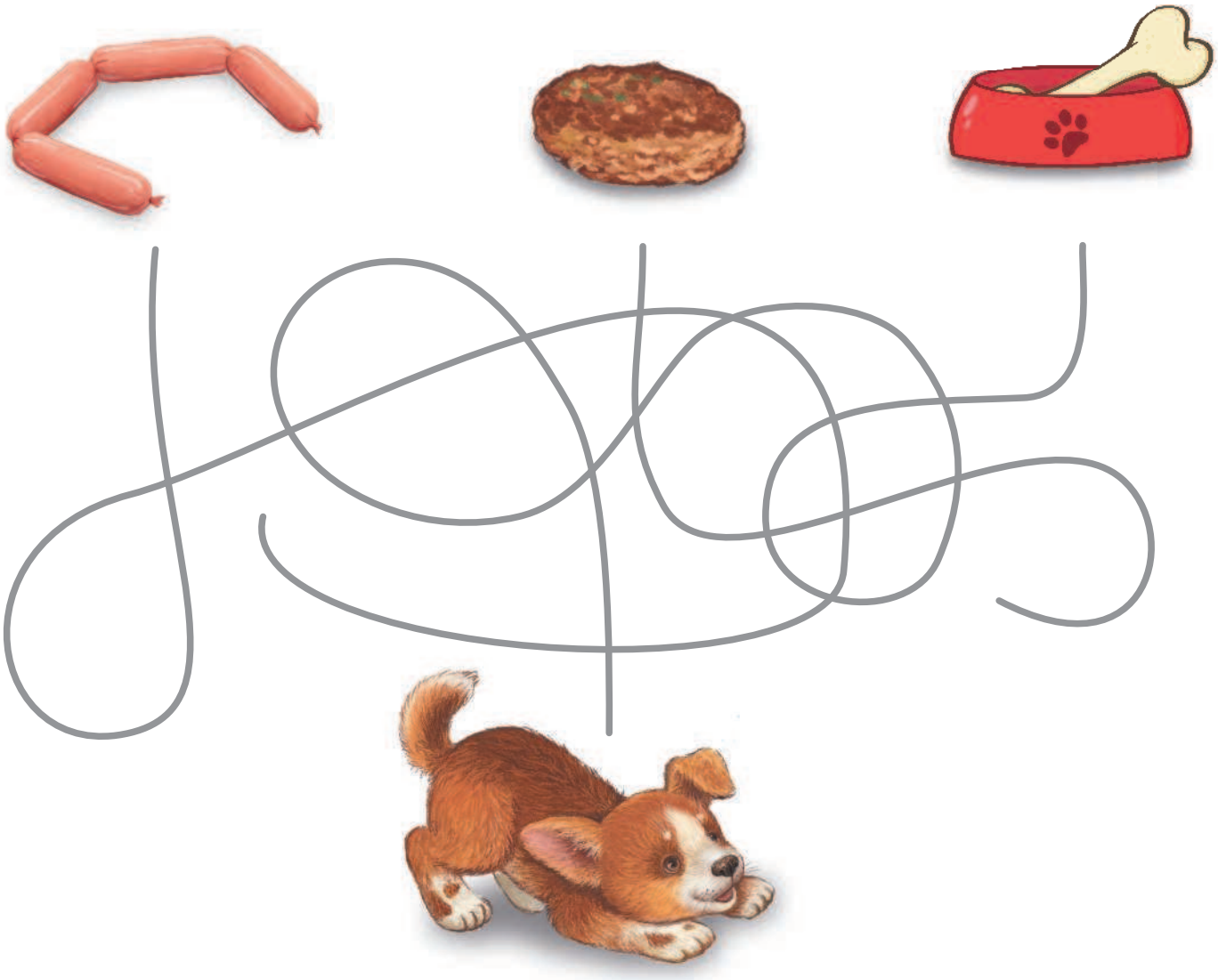

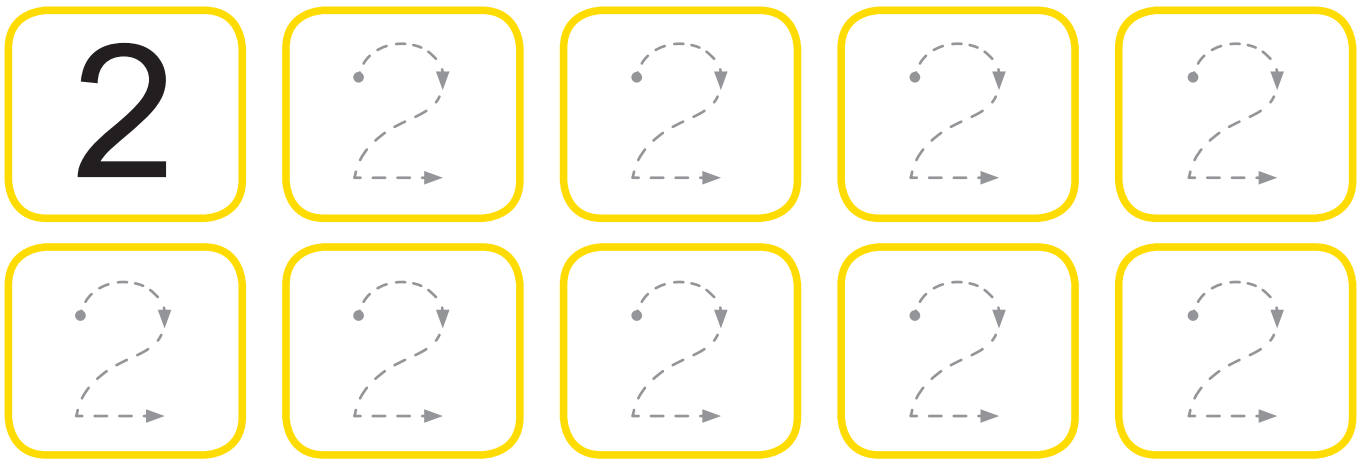